Find det sidste tal i rækken.

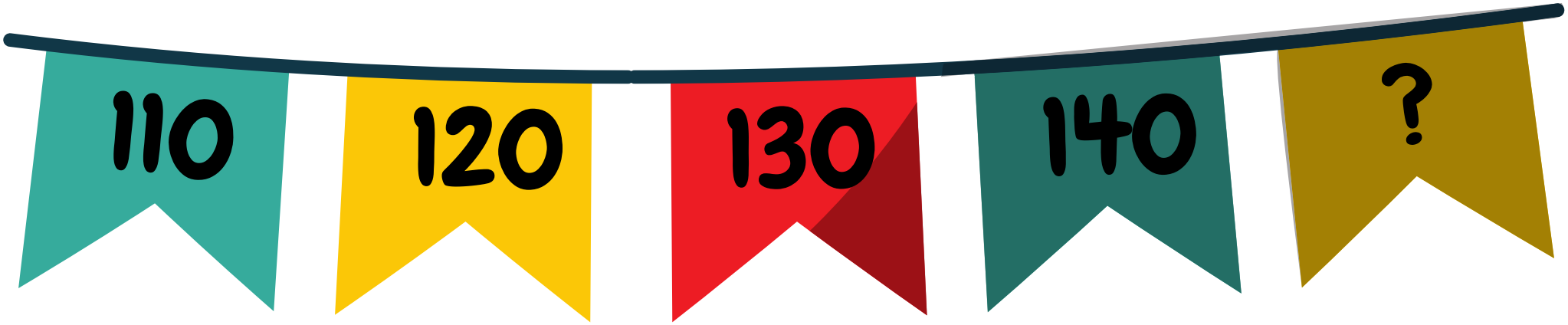

A

© gomat.dk

Find det sidste tal i rækken.

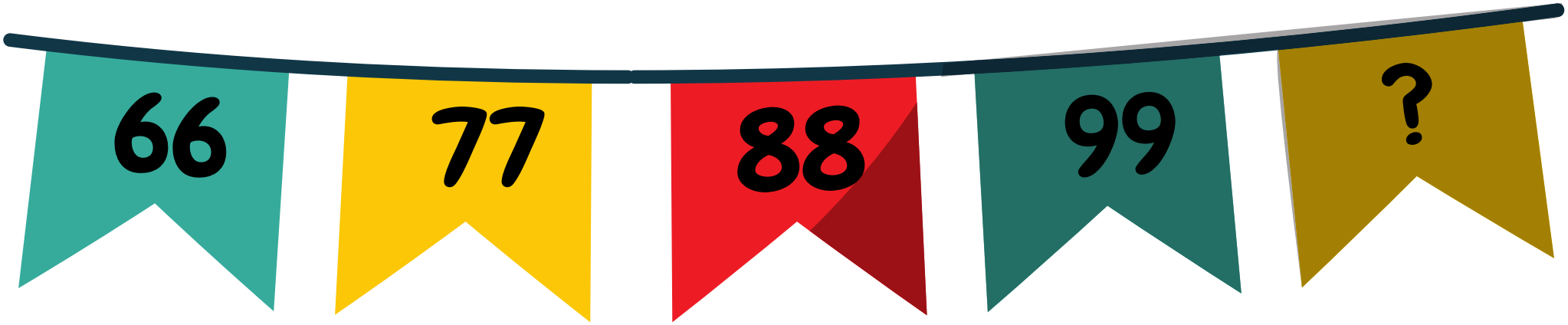

B

© gomat.dk

Find det sidste tal i rækken.

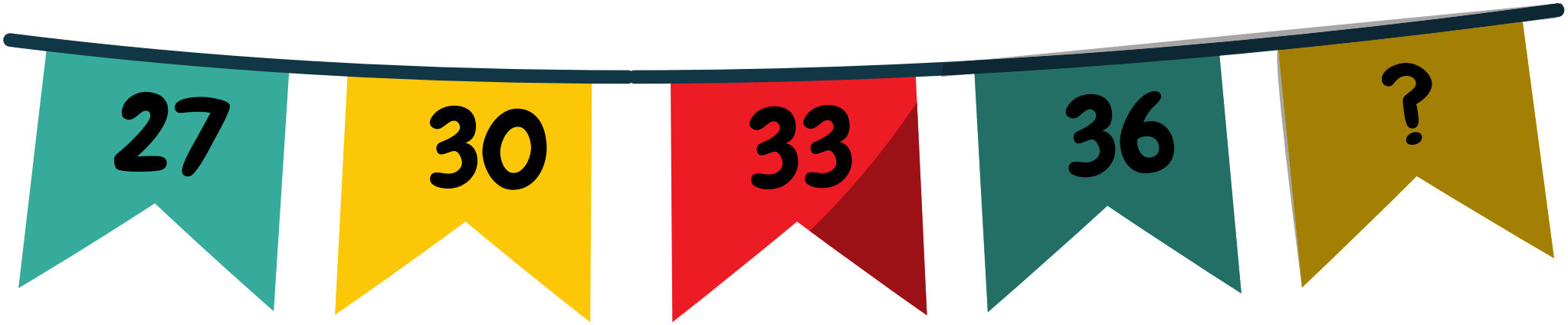

c

© gomat.dk

Find det sidste tal i rækken.

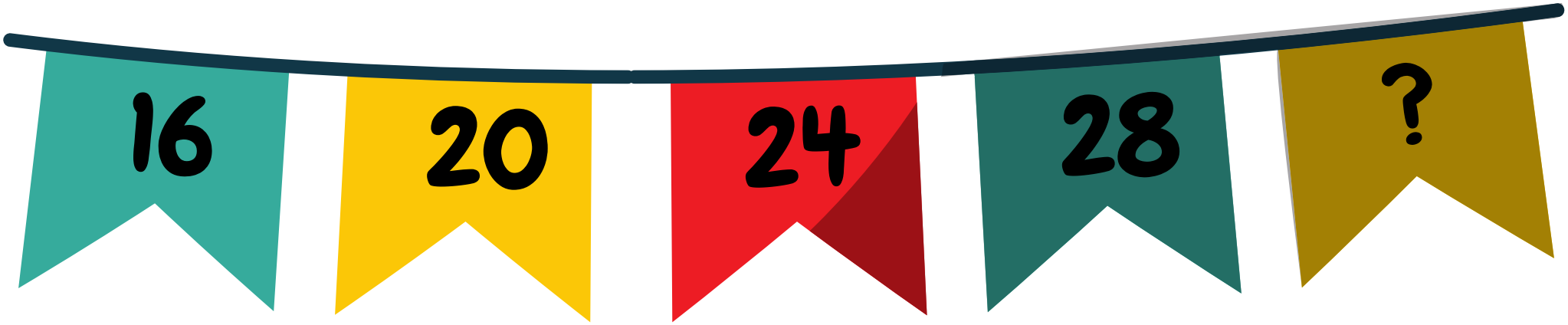

D

© gomat.dk

Find det sidste tal i rækken.

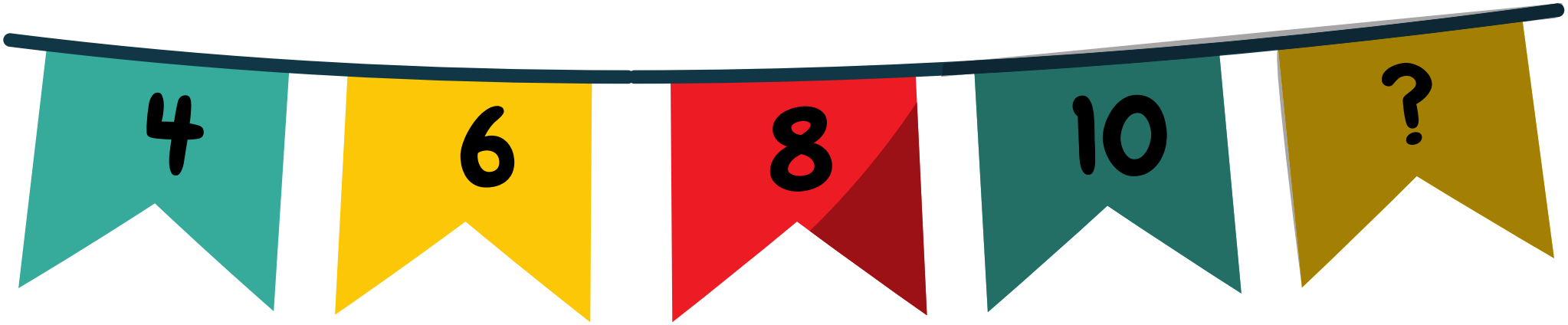

E

© gomat.dk

Find det sidste tal i rækken.

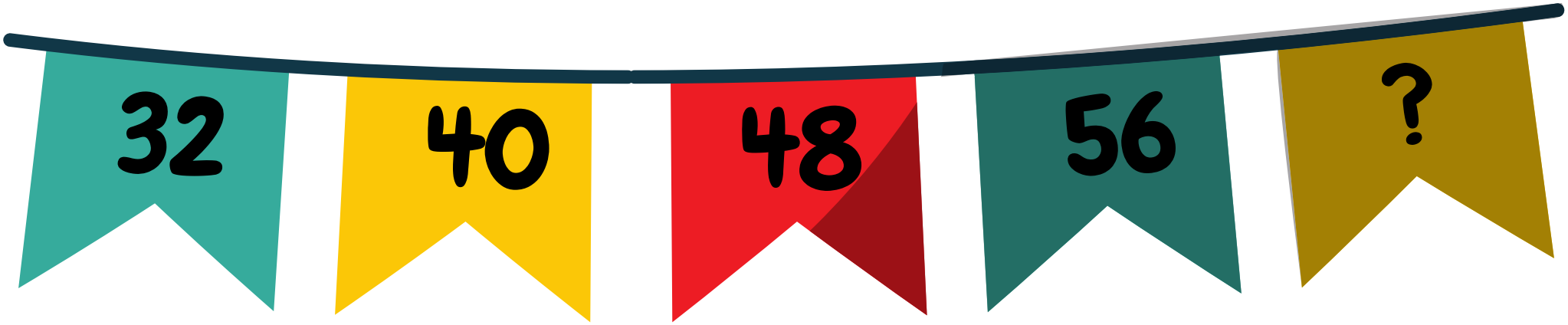

F

© gomat.dk

Find det sidste tal i rækken.

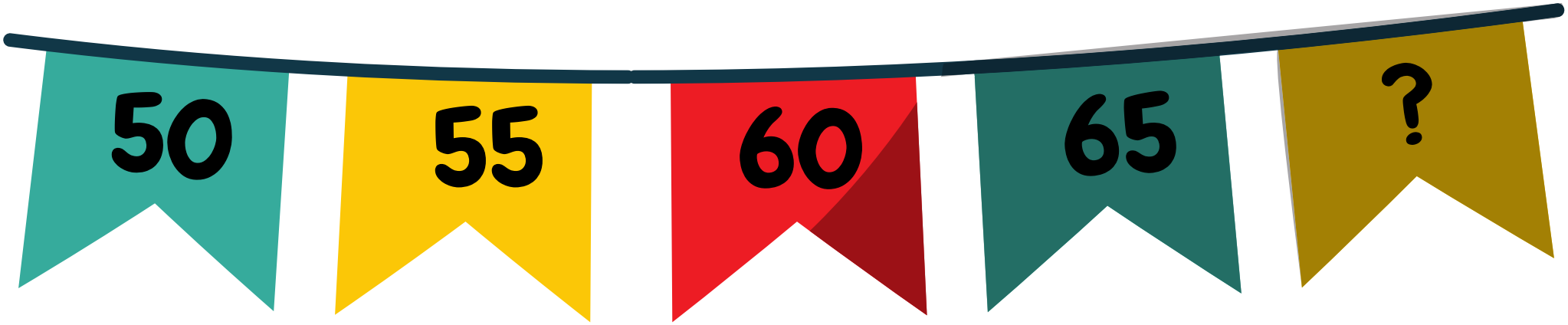

G

© gomat.dk

Find det sidste tal i rækken.

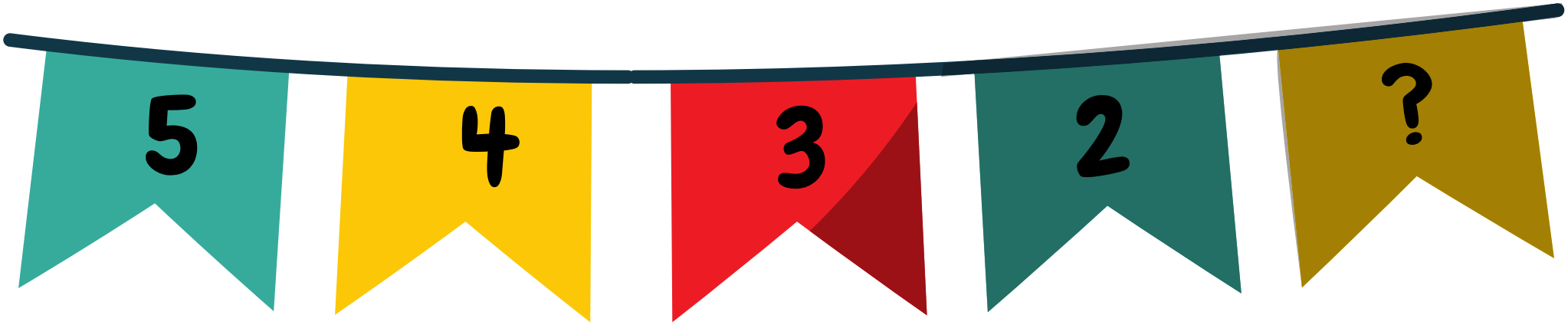

H

© gomat.dk

Find det sidste tal i rækken.

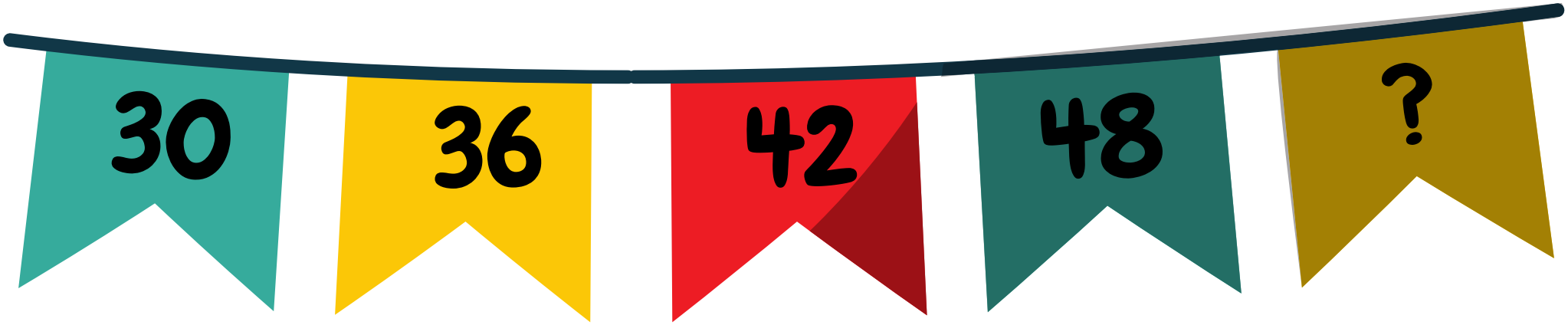

J

© gomat.dk

Find det sidste tal i rækken.

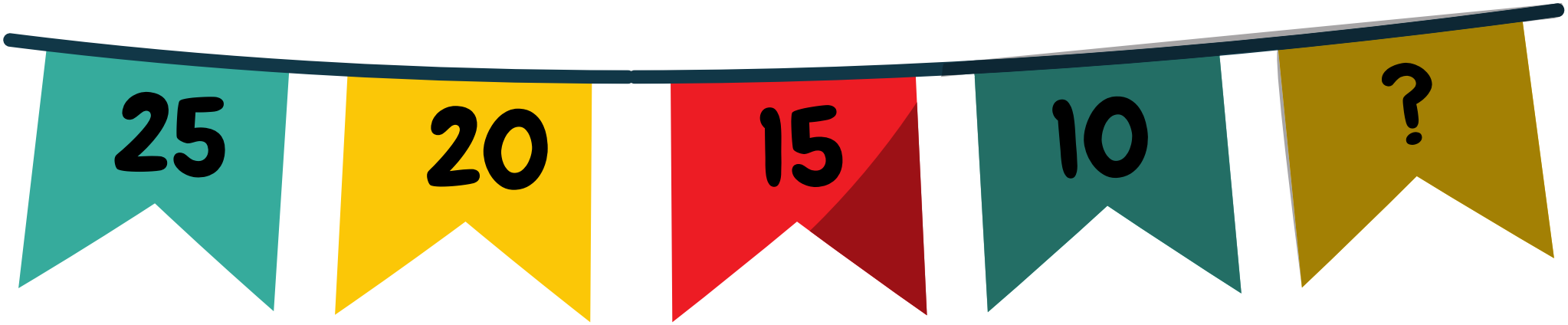

K

© gomat.dk

Find det sidste tal i rækken.

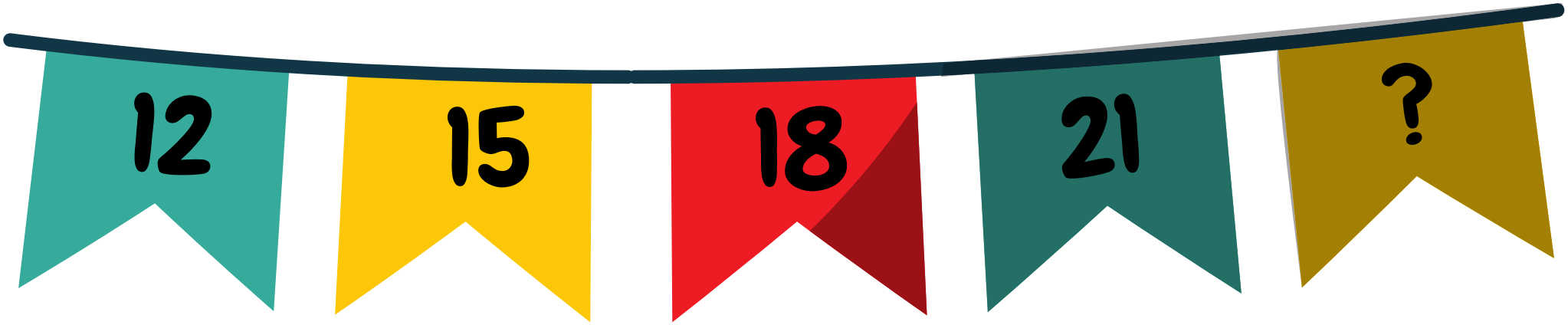

L

© gomat.dk

Find det sidste tal i rækken.

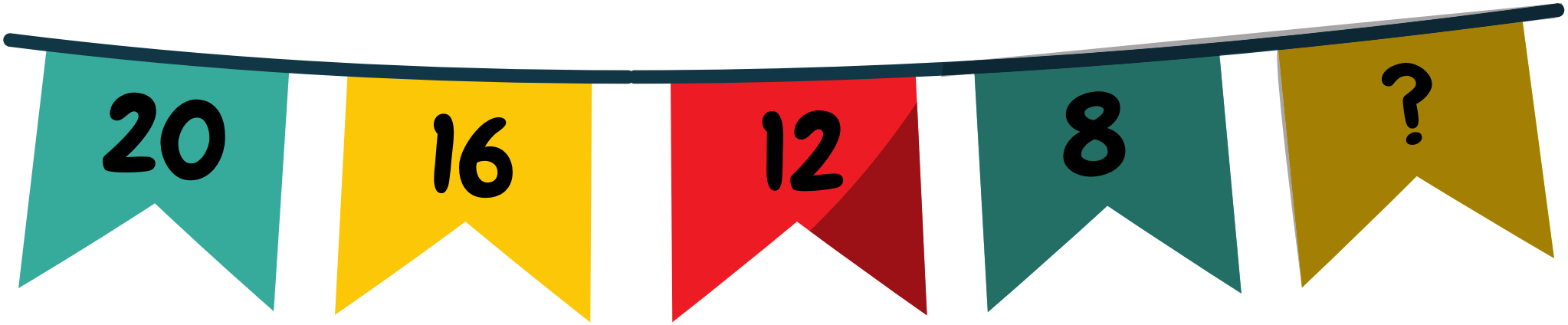

M

© gomat.dk

Find det sidste tal i rækken.

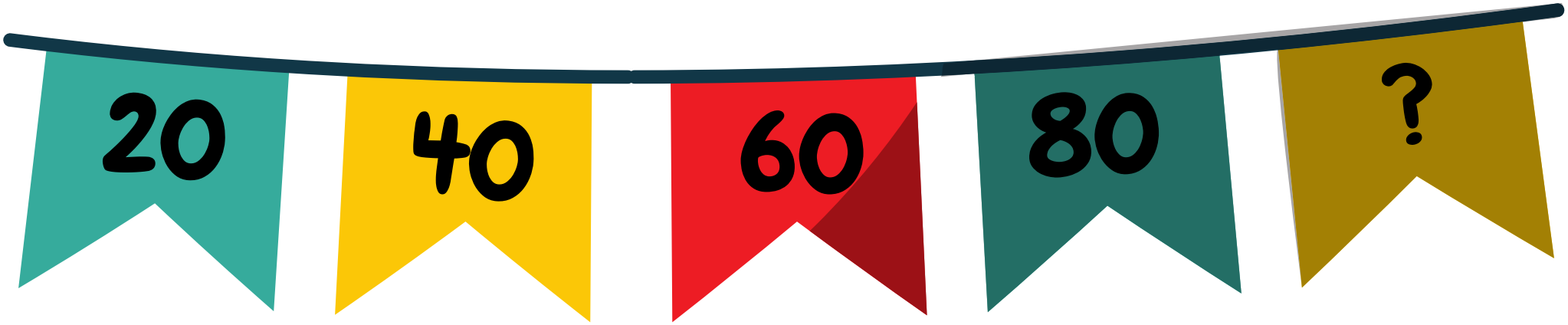

N

© gomat.dk

Find det sidste tal i rækken.

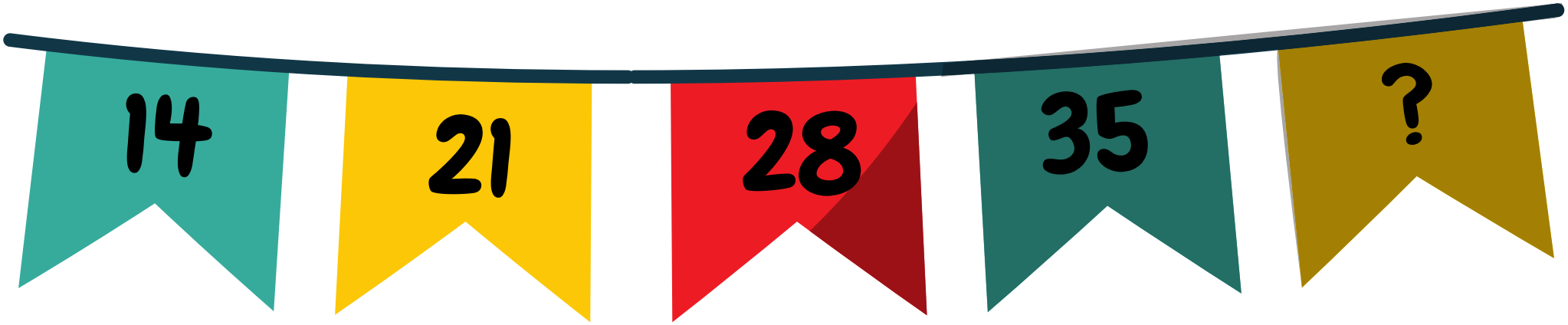

0

© gomat.dk

Find det sidste tal i rækken.

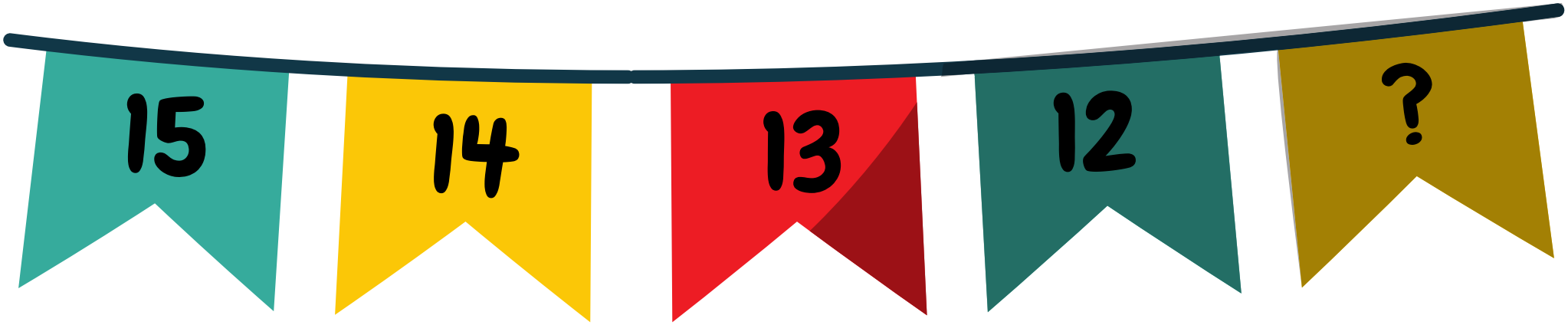

P

© gomat.dk

Find det sidste tal i rækken.

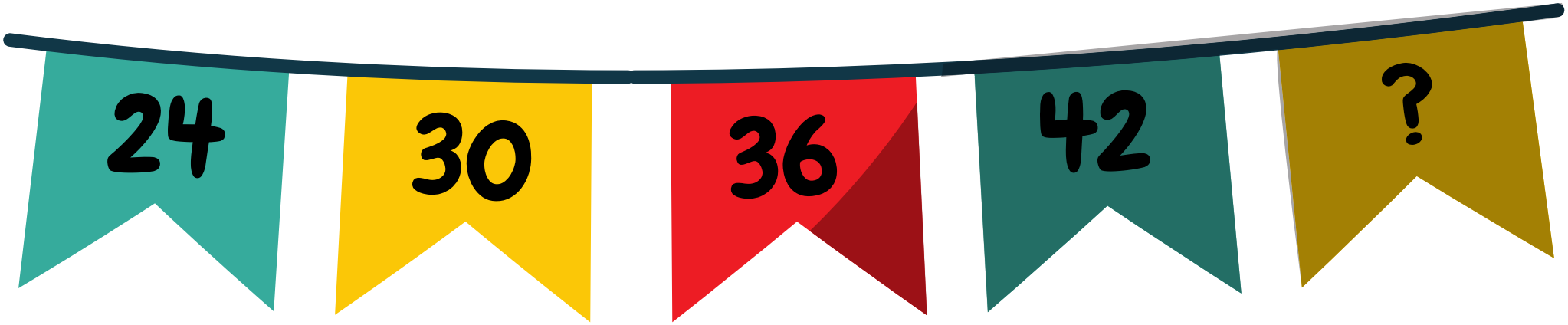

Q

© gomat.dk

Find det sidste tal i rækken.

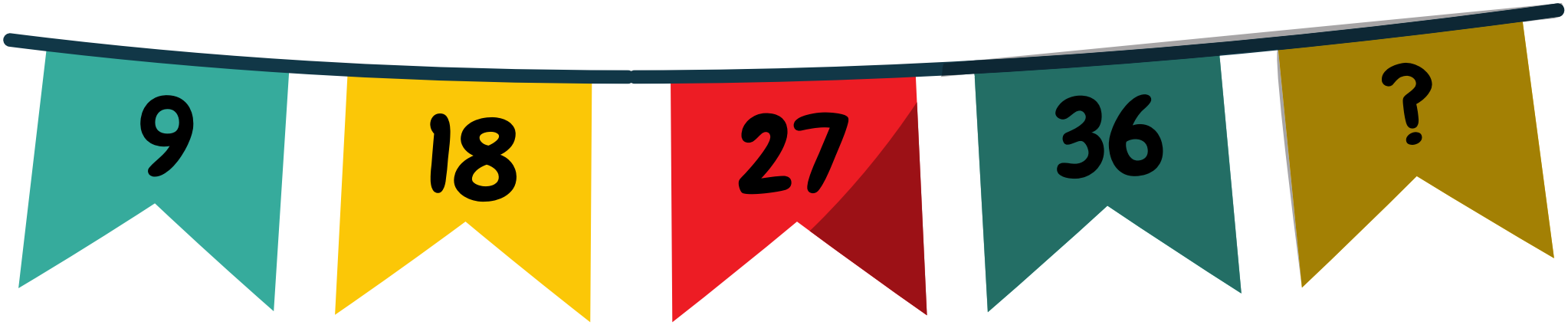

R

© gomat.dk

Find det sidste tal i rækken.

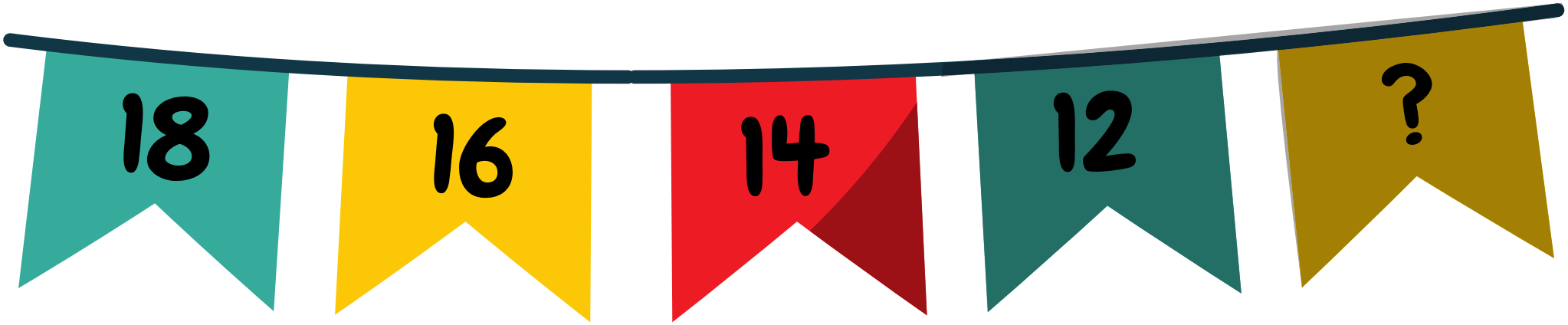

5

© gomat.dk

Find det sidste tal i rækken.

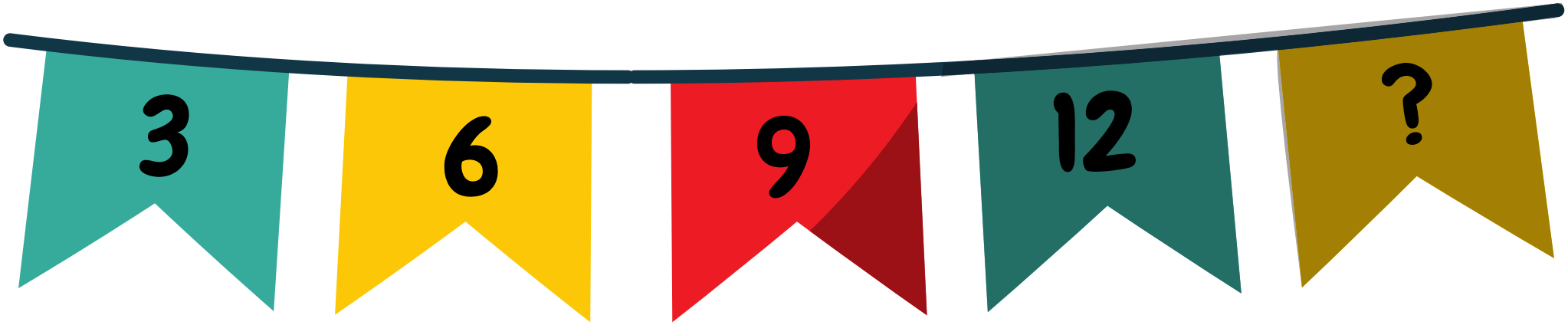

T

© gomat.dk

QUIZ

Talrækker						
A	150		100		105	
B	100		111		110	
C	38		40		39	
D	30		32		36	
E	20		2		12	
F	64		46		72	
G	60		70		75	
H	1		2		0	
J	9		25		54	
K	5		0		9	
L	42		24		40	
M	1		4		20	
N	100		10		1	
O	22		30		42	
P	10		11		9	
Q	84		44		48	
R	45		42		40	
S	10		2		5	
T	9		50		15	

Sæt netop ét **X** i hver række.

Navn _____

© gomat.dk

QUIZ

LØSNING Talrækker LØSNING						
A	150	X	100		105	
B	100		111		110	X
C	38		40		39	X
D	30		32	X	36	
E	20		2		12	X
F	64	X	46		72	
G	60		70	X	75	
H	1	X	2		0	
J	9		25		54	X
K	5	X	0		9	
L	42		24	X	40	
M	1		4	X	20	
N	100	X	10		1	
O	22		30		42	X
P	10		11	X	9	
Q	84		44		48	X
R	45	X	42		40	
S	10	X	2		5	
T	9		50		15	X

Sæt netop ét **X** i hver række. **LØSNING**

Navn _____

© gomat.dk

Vejledning Quiz
Find det sidste tal i rækken.

Formål:
Opgaven træner tabeller (1-11). Eleverne skal finde det sidste tal i talrækkerne. Nogle talrækker er stigende andre er faldende. Det rigtige svar krydses af på svararket.

1. Inddel eleverne i mindre grupper på 2-3 elever.

2. Fordel kortene (A-T) i et afgrænset område - inde eller ude.

3. Giv hver elev/gruppe et svarark.

4. Afklar hvornår man er færdig. Har man x antal minutter at arbejde i? Eller er man færdig, når alle opgaver er løst?

5. Lad grupperne arbejde. Det er ikke nødvendigt at løse opgaverne i alfabetisk rækkefølge.

6. Der medfølger et retteark, som kan benyttes til sidst.

Tidsforbrug:
15-45 min

Materialer:
Svar-ark til hver elev
Udprintning af kort (A-T)
Blyanter

Opgave Q8-3kl

© gomat.dk

© gomat.dk